Drogi Gimnazjalisto!

Uczestniczysz w etapie rejonowym konkursu historycznego. Do rozwiązania masz test składający się z dwóch części – jedna dotyczy historii Polski, druga historii powszechnej. Wszystkie odpowiedzi zapisuj odpowiednio w Karcie Odpowiedzi. Na rozwiązanie masz 90 minut!

Zadanie 1

Przyporządkuj do podanych obszarów plemiona, które je zamieszkiwały. Swoje wskazania wybierz z rubryki umieszczonej poniżej i zapisz je w Karcie Odpowiedzi. Pamiętaj, że nie wszystkie podpowiedzi są prawidłowe. (6 punktów)

Goplanie, Wiślanie, Bobrzanie, Mazowszanie, Polanie, Lędzianie, Pomorzanie, Opolanie

a. nad górną Wisłą
b. obszar Sandomierszczyzny
c. nad środkową Wartą
d. między dolną Wisłą i dolną Odrą
e. nad jeziorem Gopło
f. nad środkową Wisłą

Zadanie 2

Zaznacz zdania prawdziwe i fałszywe. Swoje wskazania wpisz do Karty Odpowiedzi. (10 punktów)

1. W dokumencie *Dagome iudex* Bolesław Chrobry oddawał swoje państwo pod opiekę papieżowi.
2. Następca Bolesława Chrobrego, Mieszko II utracił wszystkie nabytki terytorialne ojca tj. : Grody Czerwieńskie oraz Milsko i Łużyce.
3. Kryzys państwa piastowskiego w latach 1034 – 1039 był wywołany przez bunt antychrześcijański i antyfeudalny, oraz najazd księcia czeskiego Brzetysława.
4. Król Bolesław Śmiały prowadził spór z biskupem Ottonem z Bambergu.
5. Bolesław Krzywousty podzielił państwo między pięciu synów.
6. W bitwie z Mongołami pod Legnicą w 1241 r. zginął książę śląski, Henryk Brodaty.
7. Książę Wielkopolski – Przemysł II w 1295 r. został koronowany w Gnieźnie na króla Polski.
8. Wacław II z dynastii Przemyślidów został koronowany na króla Polski w 1305 r.
9. Władysław Łokietek utracił Pomorze Gdańskie po bitwie pod Płowcami.
10. Kazimierz Wielki odzyskał Pomorze Gdańskie w 1343 r. podpisując traktat w Kaliszu.

Zadanie 3

Wśród Piastów, na 410 lat panowania tej dynastii, tylko sześciu władców było koronowanych , podaj ich imiona, przydomki, daty i miejsca koronacji. (18 punktów)

Zadanie 4

Rozpoznaj władcę ukrytego we fragmencie piosenki T – Raperów znad Wisły, swoje wskazania wpisz do Karty Odpowiedzi.(6 punktów)

1. *Kiedy skumał się z Wojciechem,* *Co biskupem był i Czechem,* *Chciał by z jego to ramienia* *Światopogląd pogan zmieniał.*	2. *No i jeszcze błąd z biskupem* *Co przez Bolka stał się trupem,* *Błąd, bo czyn to nieostrożny* *Zgładzić zdrajcę co jest możny.*
3. *Gdy już urósł, zdziałał mnóstwo* *Wrócił Ziemię nam Lubuską,* *Szczecin, choć go Trygław bożek* *Strzegł – odzyskał, i Pomorze.*	4. *Po czym zmienił kraj dosłownie* *W zamki, twierdze i warownie.* *Co 53 ich było* *Jeśli by się policzyło.*
5. *Chcąc poparcie mieć w tej sprawie* *Szlachty, nadał jej w Nieszawie* *Tego typu przywileje,* *Że bez niej nic się nie dzieje.*	6. *Ta królowa nastolatka* *(E. Bośniaczka to jej matka)* *Gdy koronę przywdziewała,* *Ledwie dziesięć wiosen miała.*

Cyt za.: T – Raperzy znad Wisły, Warszawa 2009.

Zadanie 5

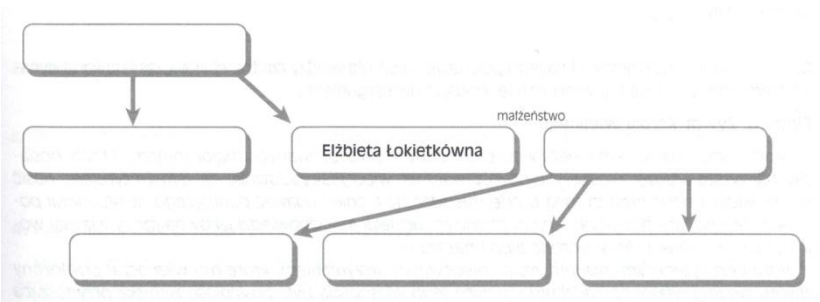

Na podstawie tekstu źródłowego uzupełnij fragment uproszczonego drzewa genealogicznego Piastów i Andegawenów. Wykorzystaj tylko postacie wymienione w tekście. Następnie napisz , w jaki sposób związani byli ze sobą Kazimierz Wielki i Karol. Swoje wskazania wpisz do Karty Odpowiedzi. (7 punktów)

(…)Za czasów Karola, ojca wspomnianego króla Ludwika, najjaśniejszy król Polski Kazimierz, pragnąc Królestwo swoje Polskie – za przodków jego, mianowicie po wygnaniu ojca, króla Władysława, przez Krzyżaków z domu niemieckiego, margrabiów brandenburskich i innych książąt sąsiednich zajęte - do całości przywrócić (…). Król Kazimierz zwiedziony radą swoich jak mniemał, wiernych doradców oświadczył Karolowi, królowi węgierskiemu, ze w razie gdyby nie miał syna – a miał już dwie córki z małżonki swojej Litwinki – chciałby przeznaczyć swoje Królestwo Polskie jego pierworodnemu synowi Ludwikowi, jako swojemu najukochańszemu siostrzeńcowi. Miał bowiem wtedy wspomniany król Karol trzech synów Ludwika, Andrzeja i Stefana (…).

Cyt. za: J. Dumanowski, Sz. Olszaniec, Starożytność i średniowiecze w tekstach źródłowych, Rumia 2002.

Zadanie 6

Przeanalizuj fragmenty tekstów źródłowych. W Karcie Odpowiedzi uzupełnij tabelę i wpisz nazwy tych wydarzeń, daty i władców panujących podczas ich zawarcia. (9 punktów)

a. *(…) natenczas pan (….) Wielki Książę, ze wszystkimi braćmi swymi jeszcze nie chrzczonymi, krewniakami, szlachcicami, ziemianami, z wyższymi i najniższymi w swoich krajach zamieszkałymi, z wyższymi i najniższymi w swoich w swoich krajach zamieszkałymi, wiarę świętego, rzymskiego Kościoła przyjąć zamierza, pragnie i życzy sobie.*
   Cyt. za: Z Dąbrowska, Powstanie państw scentralizowanych i rozwój dążeń narodowych w XIII – XV w. Teksty źródłowe do nauki historii w szkole, Warszawa 1959.

b. *(…)nadto my (…) inaczej Witold za zgodą najjaśniejszego księcia pana, króla polskiego (….), naszego najdroższego brata wybieramy do herbów i godeł szlacheckich Królestwa Polskiego podanych poniżej panów z naszych ziem litewskich. Wymienieni szlachcice Królestwa Polskiego razem ze wszystkim, którzy wywodzą swe pochodzenie z ich potomstwa, przyjęli ich do związków braterskich i pokrewieństwa.*
   Cyt. za: H. Manikowska, J. Tazbirowa, Historia . średniowiecze, Warszawa 1988.

c. *(…) Iż już Korona i Wielkie Księstwo Litewskie jest jedno nierozerwalne i nierodne ciało, a także nieróżna, ale jedna spólna Rzeczpospolita, która z dwu państw i narodów w jeden lud się zniosła i spoiła. (…)*
   Cyt. za: Wiek XVI – XVIII w źródłach, oprac. M. Sobańska – Bondaruk, S. B. Lenard, Warszawa 1997.

Zadanie 7

Polityka wschodnia Rzeczypospolitej w XVII wieku. Rozpoznaj po postanowieniach rozejm, pokój lub ugodę, w Karcie Odpowiedzi dopisz miejsce ich zawarcia i datę. (14 punktów)

a. Rozejm z Rosją zawarty na 14,5 roku, ziemie; smoleńska, czernihowska i siewierska włączone do Rzeczypospolitej.
b. „Pokój wieczysty" z Rosją nadal ziemia smoleńska, czernihowska i siewierska pozostają przy Rzeczypospolitej, lecz król Władysław IV Waza zrzeka się pretensji do tronu carskiego.
c. Ugoda na mocy, której Kozacy otrzymują w zarząd województwa; bracławskie, czernihowskie i kijowskie, Bohdan Chmielnicki zostaje hetmanem , rejestr kozacki wynosi 40 tysięcy żołnierzy.
d. Ugoda na mocy, której Kozacy oddają się pod opiekę cara i oddaja mu lewobrzeżną Ukrainę.
e. Ugoda zawarta przez Rzeczypospolitą z częścią starszyzny kozackiej pod wodzą Jana Wyhowskiego na mocy której województwa; bracławskie, czernihowskie i kijowskie jako Księstwo Ruskie, pod wodzą hetman zatwierdzonego przez króla, miały być związane unią z Rzeczypospolitą. Księstwo to miało być trzecim członem Rzeczypospolitej.
f. Rozejm, Rzeczypospolita zrzeka się na rzecz Rosji Smoleńska, ziemi czernihowskiej i siewierskiej, części województwa witebskiego, Ukrainy po lewej stronie Dniepru i na dwa lata Kijowa.
g. Pokój Krzysztofa Grzymułtowskiego, który nosi nazwę od nazwiska polskiego dyplomaty i powtarza postanowienia z 1667 r.

Zadanie 8

Przeczytaj i porównaj dwa teksty źródłowe oraz wykonaj polecenia. Zapisz W Karcie Odpowiedzi swoje wnioski. (5 punktów)

1. Wyszukaj w tekście A i zacytuj odpowiedni fragment, który dzisiejsi komentatorzy sportowi nazywają biegiem z przeszkodami.
2. Dlaczego Grzegorz Piramowicz chce dzieci wzywać na lekcje uderzeniem w bęben ?
3. Zacytuj z pamięci IV (całą) zwrotkę hymnu Polski, która odnosi się do tego samego problemu.
4. W jakim celu zarówno urzędnicy KEN, jak i Grzegorz Piramowicz, zalecali stosowanie ćwiczeń sportowych?
5. Podaj datę utworzenia Komisji Edukacji Narodowej.

A. Rozporządzenie Komisji Edukacji Narodowej w sprawie szkół parafialnych i wychowania fizycznego

Nie można być szczęśliwym, nie można nabierać oświecenia umysłu, dzielności duszy, łatwości w używaniu jej władz, zdatności i zręczności w wykonywaniu obowiązków swego stanu, bez mocnego i trwałego ułożenia ciała. (….)

Takowe zaś ćwiczenia i gry (…) najprzyzwoitsze zdają się te: gra w piłkę z ubieganiem się i żywcem obracaniem, balon czyli gra w dużą piłkę, ciskanie zręczne kamieni na wodę, gonitwy do pewnego kresu; wyprzedzanie się na wzgórki i przykre miejsca, potykanie się w palcaty (szermierka na kije), jeżdżenie konno, rozmierzanie ogrodów (…) Za godne szlacheckiej młodzi poczytać się powinny ćwiczenia takowe, które obrotów żołnierskich (…) do wpojenia męstwa, mocy duszy, szlachetnej wielkomyślności i ducha starodawnego rycerstwa nie pomoże, jako takowa młodzi zaprawa.

Cyt. za: Dąbrowski J., Historia, t. III, Lwów 1935

B. Grzegorz Piramowicz, Praktyczne wychowanie życiowe.

Niechaj dzieci po wsiach i miasteczkach jak najwięcej bawią się na otwartym a żywym powietrzu. Niech będą w ruchu i biegu (…) Pasowanie się na równych w sile i wieku daje moc ciała i odwagę serca: a kto wie , jakiej okoliczności takowe ćwiczenia przydać się mogą do obrony kraju.

Obroty żołnierskie, naśladując ich musztry i tym podobne mocnymi, szykownymi i zdatnymi do potrzebnej w czasie usługi kraju czynią; zazwyczaj trzymania się prosto, chodzenia mocno (….) śmiałość męską sprawią. Niechże na to pewne czasy nauczyciel wyznaczy. Dobrze by było, aby znak uderzeniem w bęben dawany bywał do szkół, jako i znak rozchodzenia się do domu.

Cyt. za: Piramowicz G., Praktyczne wychowanie życiowe, w: Komisja Edukacji Narodowej. Wybór źródeł, oprac. S. Tync, Wrocław 1954.

Zadanie 9

Do podanych opisów bitew dopisz nazwę miejscowości, datę i dowodzących siłami polskimi, oraz powstanie w czasie, którego miała ona miejsce, a swoje opinie wpisz do Karty Odpowiedzi. (20 punktów)

a. Wojsko polskie pod dowództwem naczelnika insurekcji ponosi klęskę w starciu z ponad dwukrotnie liczniejszymi siłami przeciwnika. Sam polski dowódca zostaje ranny i wraz z innymi (około 2 tys. żołnierzy) dostaje się do niewoli rosyjskiej.
b. Siły Iwana Dybicza liczyły 6500 żołnierzy i 228 dział, strona polska dysponowała 5000 ludzi i 36 działami. Kluczowym punktem polskiej obrony był lasek olchowy pod Warszawą. Wspaniale się w tej bitwie spisała piechota, która odparła przeważające siły wroga.
c. Porażka wojsk polskich, około 4000 zabitych, mimo bohaterskiej postawy 4 baterii artylerii lekkokonnej pod wodzą generała Józefa Bema. Siły polskie wycofują się w kierunku stolicy, która od północy zostaje oskrzydlona przez Rosjan.
d. Bitwa w Wielkopolsce oddziałów polskich z żołnierzami pruskimi dowodzonymi przez generała Hirschfelda. Sformowane w czworoboki oddziały kosynierów polskich odniosły sukces, lecz wśród ziemiaństwa zaczęło dominować przekonanie bezcelowości, po tym jak w Berlinie, po wyborach parlamentarnych, sukcesy odnieśli konserwatyści.
e. Bitwa na Kujawach, oddział rosyjski w sile 1000 ludzi uderzył na źle uzbrojony oddział polski. Po utrzymaniu swoich pozycji przez kilka godzin Polacy zostali zmuszeni do odwrotu. W bitwie zginął brat Marii Konopnickiej – Jan Wasiłowski. Klęska ta połączona z przegraną pod Nową Wsią zmusiła dyktatora powstania do ustąpienia i wyjazdu do Paryża.

Zadanie 10

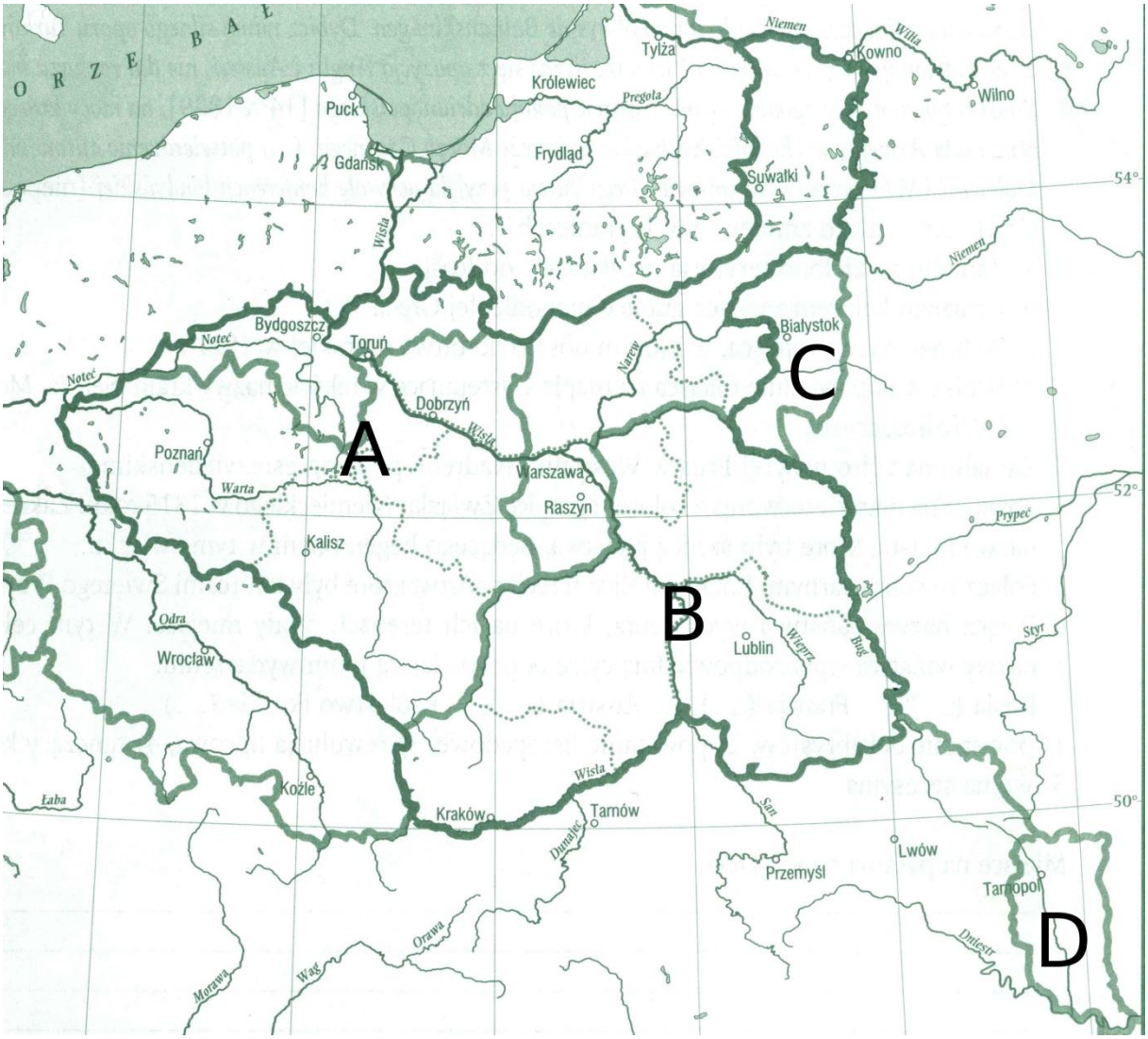

Przeanalizuj mapę, odpowiedz na pytania a swoje wskazania wpisz do Karty Odpowiedzi.(8 punktów)

a. **Podpisz terytorium zaznaczone literką A ,oraz podaj nazwę traktatu podczas, którego powołano je dożycia. (2 punkty)**
b. **Podpisz terytorium zaznaczone literką C i napisz które państwo otrzymało je w 1807 r. (2 punkty)**
c. **Do terytorium zaznaczonego literką B, które poszerzało obszar namiastki państwa polskiego z 6 do 10 departamentów podaj nazwę traktatu i rok jego podpisania. (2 punkty)**
d. **Podpisz terytorium zaznaczone literką D , które państwo je otrzymało w 1809 roku? (2 punkty)**

Cyt.za: W. Chybowski, Historia zeszyt do ćwiczeń na mapach konturowych, Warszawa 2000.

Zadanie 11

Przeczytaj uważnie charakterystykę państw starożytnych. Następnie wpisz przy odpowiednich cyfrach w Karcie Odpowiedzi ich nazwy. (8 punktów)

1. Państwo powstałe w połowie IV tys. p.n.e. w południowej Mezopotamii. Jego mieszkańcy stworzyli wysoko rozwiniętą kulturę. Budowali kanały nawadniające, zigguraty, wynaleźli pismo klinowe, stworzyli różne dziedziny nauki – matematykę, astronomię i medycynę.
2. Początki państwa sięgają końca IV tys. pn. n. e. Jego historię można podzielić na okresy tj.: Stare Państwo, Średnie Państwo, Nowe Państwo i Późne Państwo. W 322 r. p. n. e. rządy w nim objęła dynastia Ptolemeuszy, od 30 r. p. n. e. pod panowaniem rzymskim.
3. Państwo założone przez lud Amorytów na początku II tys. p. n. e. na terenie Mezopotamii. Najsłynniejszym władcą był Hammurabi. Upadło w wyniku najazdu Persów w 539 r. p. n. e.
4. Państwo położone na wschodnich wybrzeżach Morza Śródziemnego z miastami Sydon, Byblos, Tyr. Potężne pod względem ekonomicznym i kulturalnym, politycznie prawie zawsze zależne od najsilniejszego państwa w danym okresie(np. Asyria, Persja). Jego mieszkańcy wynaleźli pismo alfabetyczne.

5. Państwo założone w północnej Afryce w IX w. p. n. e., na części obszaru dzisiejszej Tunezji. Od końca VI. w. n. e. stało się największą potęga morską i handlowa na Morzu śródziemnym. Pokonane przez Rzym w wojnach punickich, zostało zniszczone.
6. Państwo na półwyspie peloponeskim, istniało już w okresie epoki mykeńskiej, warstwę przywódcą tworzyli w nim Dorowie, prawodawcą był Likurg.
7. Państwo, którego prawodawcą w 621 r. p. n. e. był Drakon, przeszło wiele przemian politycznych dokonanych m. in. przez; Solona, Klejstenesa i Peryklesa. Przegrało wojnę peloponeską.
8. Państwo w Azji południowo – zachodniej, pierwsze wzmianki o nim pochodzą z IX w. p. n. e. Jego potęgę stworzył Cyrus Wielki w VI w. p. n. e. Walczyło o hegemonię na Morzu Śródziemnym z Grekami. Forma rządów – satrapia.

Zadanie 12

Rozpoznaj władcę po opisie. Swoje wskazania wpisz pod odpowiednią literą w Karcie Odpowiedzi. (5 punktów)

a. Syn Świętosława, dokonał zjednoczenia plemion wschodniosłowiańskich wokół Kijowa i chrystianizacji w obrządku bizantyńskim w 988 r.
b. Syn Pepina Krótkiego, przeszedł Ren, pokonał Sasów, stolica jego państwa znajdowała się w Akwizgranie w 800 r. został cesarzem.
c. Pochodził z dynastii Ludolfingów został koronowany na Świętego Cesarza Rzymskiego Narodu Niemieckiego w 962 r.
d. Jego państwo było czterokrotnie większe od imperium Aleksandra Macedońskiego, zjednoczył plemiona mongolskie, podbił Chiny, przeszedł Ural w 1223 r. pokonał Rusinów nad rzeką Kałką.
e. Żył w latach 1672 – 1725; syn Aleksego Romanowa w 1721 r. przyjął tytuł imperatora Wszechrosji, wygrał III wojnę północną.

Zadanie 13

Rozpoznaj do jakiej dynastii należeli wskazani władcy. Swoją odpowiedź wpisz do Karty Odpowiedzi pod odpowiednim numerem. (10 punktów)

1. Chlodwig - władca frankoński, który zjednoczył Astrazję, Neustrię, Burgundię i Akwitanię oraz przyjął chrzest od Rzymu w 496 r.
2. Pepin Krótki - dwukrotnie pokonał Longobardów i ofiarował ich państwo papieżowi, dzięki czemu doszło do detronizacji panującej dynastii i objęcia tronu przez jego ród.
3. Rościsław - sprowadził do państwa Wielkomorawskiego misjonarzy Cyryla i Metodego przyjął chrzest od Bizancjum.
4. Stefan - na Węgrzech uważany za Wielkiego koronowany w 1001 r.
5. Jarosław Mądry – zdobył Grody Czerwieńskie w 1031 r., podzielił państwo ruskie między synów w 1054 r.
6. Wacław II – uważany w Pradze za Wielkiego, król Polski od 1300 r.
7. Elżbieta I – powtórzyła akt o supremacji w 1588 r. pokonała wielką armadę hiszpańską, nie wyszła za mąż oświadczając, że poślubiła Anglię.
8. Karol I – pokonany podczas rewolucji burżuazyjnej w Anglii pod Naseby w 1645 r. ścięty w 1649 r.

9. Jan III – ojciec Zygmunta III króla Polski, zakończył I wojnę północną pokojem w Szczecinie.
10. Ludwik XVI – mąż Marii Antoniny stracony podczas rewolucji francuskiej w 1793r.

Zadanie 14

Spośród podanych wydarzeń w każdej grupie wskaż , to które miało miejsce najwcześniej i zapisz je w Karcie Odpowiedzi pod literą A i najpóźniej – pod literą B. (10 punktów)

Rosja

1. Wojna krymska
2. Dymitriady
3. Utworzenie Petersburga
4. Rządy Iwana IV Groźnego

Czechy

1. Kongres panslawistyczny w Pradze
2. Defenestracja praska
3. Spalenie Jana Husa
4. Bitwa na Lechowym Polu

Anglia

1. Wielka Karta Swobód
2. Bitwa pod Hastings
3. Rządy Oliwera Cromwella
4. Akt o supremacji

Francja

1. Bitwa pod Poitiers
2. Armand Richelieu pierwszym ministrem
3. Odsiecz dla Orleanu
4. Noc Świętego Bartłomieja

Szwecja

1. Traktat w Nystad
2. Traktat Sztumskiej Wsi
3. Traktat w Altmarku
4. Traktat w Oliwie

Zadanie 15

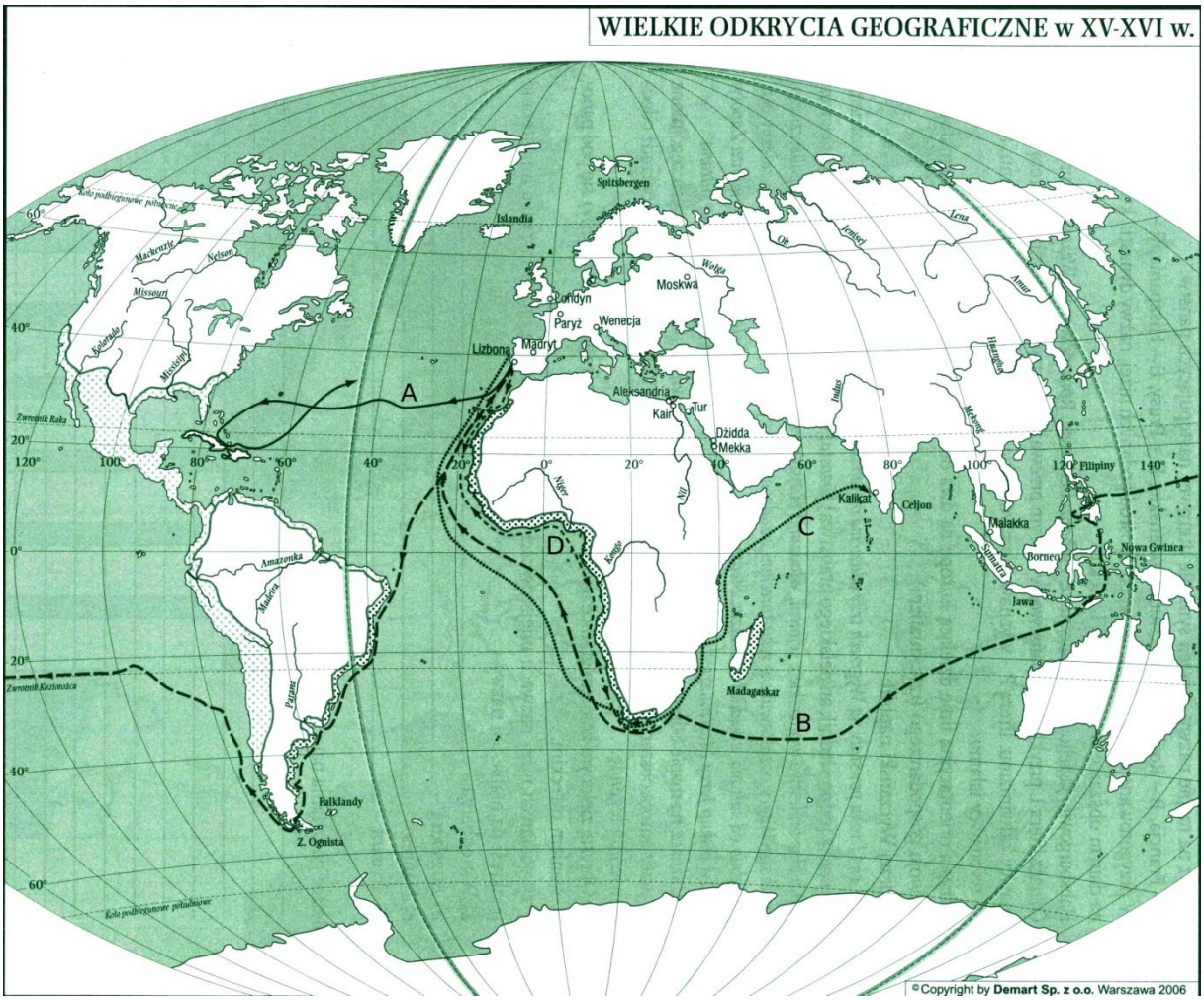

(12 punktów)

Mapka przedstawia świat w okresie odkryć geograficznych. Zaznaczono na niej trasy czterech ważnych wypraw. Do tabeli w Karcie Odpowiedzi wpisz imię i nazwisko żeglarza, efekty wyprawy oraz datę.

Cyt. za: W. Chybowski, Historia zeszyt do ćwiczeń na mapach konturowych, Warszawa 2000

Zadanie 16

Rozpoznaj pędzel wielkiego mistrza i do Karty Odpowiedzi wpisz twórcę wskazanego w teście dzieła, możesz się posłużyć podpowiedziami zapisanymi w ramce pamiętaj jednak, że nie wszystkie nazwiska pasują do przedstawionych obrazów (6 punktów)

Leonardo da Vinci, Eugene Delacroix, Johannes Vermeer, Sandro Botticelli, Rembrandt van Rijn, Michał Anioł, Vincent van Gogh, Pablo Picasso

1. 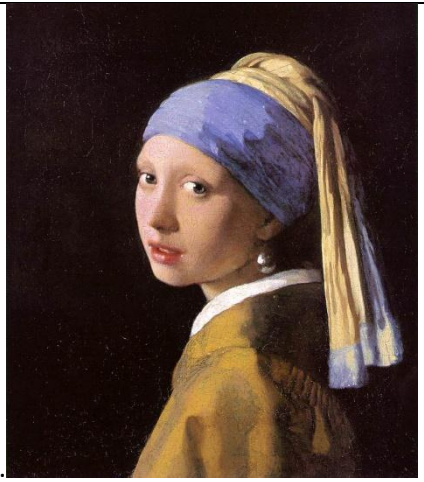

2. 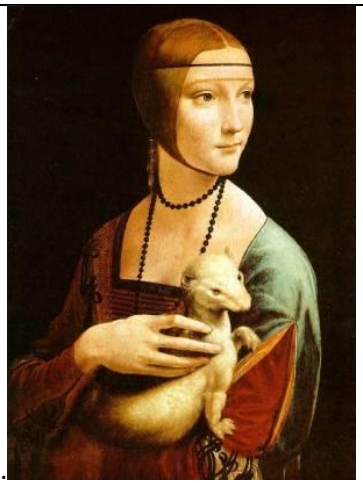

3. 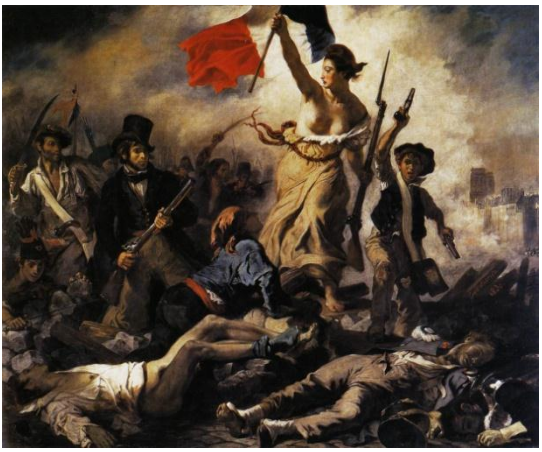

4. 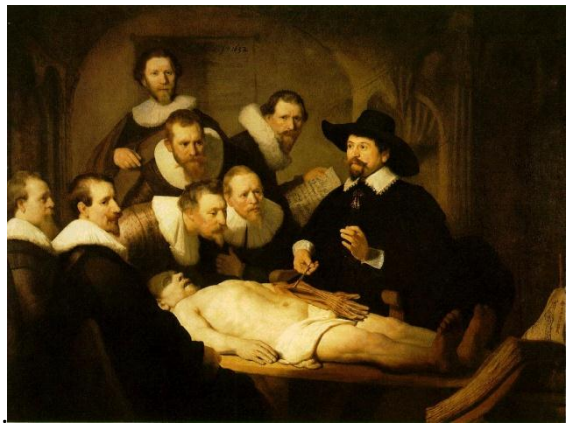

5. 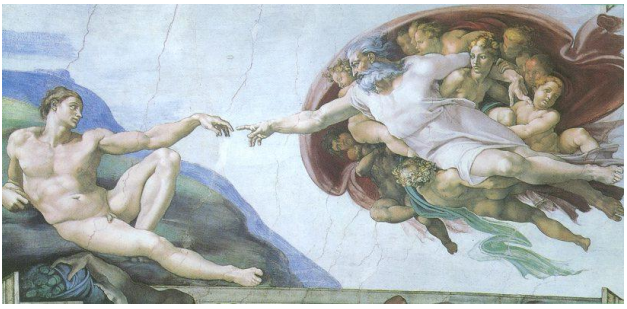

6. 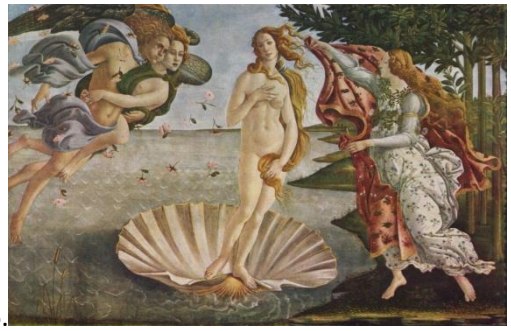

Cyt. za: J. Białostocki, Sztuka cenniejsza niż złoto, Warszawa 2006.

Zadanie 17

W Karcie Odpowiedzi podpisz umieszczone poniżej karykatury stosując odniesienie do wydarzenia i czasu (6 punktów) cyt.za: Wiek XIX w źródłach, Warszawa 1998.

1.

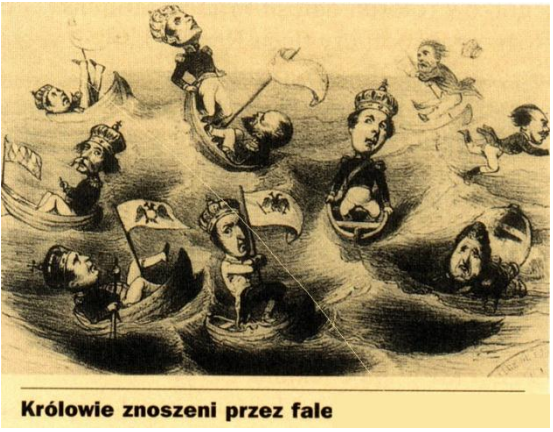

Królowie znoszeni przez fale

2.

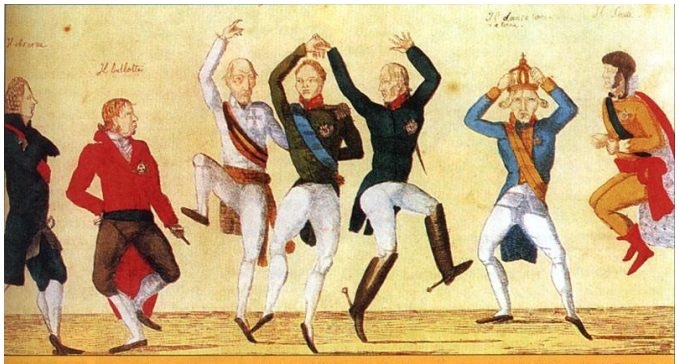

„Kongres tańczy" – karykatura z epoki. Od lewej Talleyrand, Castlereagh, Franciszek I, Aleksander I, Fryderyk Wilhelm III, Fryderyk August saski. Król saski przytrzymuje swoją koronę, którą z trudem uratował, gdyż zwycięzcy chcieli mu ją zabrać za sprzyjanie Napoleonowi.

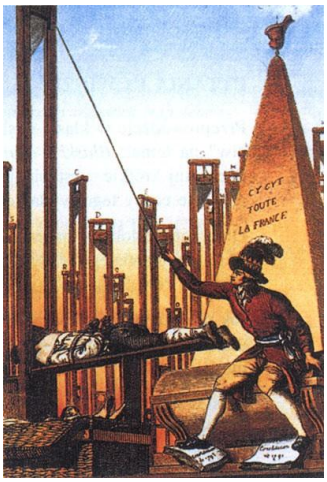

3. Robespierre gilotynuje Francję

Zadanie 18

W Karcie Odpowiedzi podaj nazwę państw, w których funkcjonowały następujące przedstawicielstwa stanowe lub organy władzy ustawodawczej. (6 punktów)

Stany Generalne	**Duma**
Parlament	**Kongres**
Reichstag	**Kortezy**

Zadanie 19

Poniżej znajduje się 6 pytań. Do każdego z nich przygotowano po cztery odpowiedzi. Wskaż jedną prawdziwą, a swoje wskazanie wpisz do Karty Odpowiedzi. (6 punktów)

1. **Autorem dzieła *Utopia* był:**
   a. T. Morus
   b. G. Boccaccio
   c. M. Servantes
   d. J. Bodin
2. **Twórcą ideologii opartej o twierdzenie *cel uświęca środki* był:**
   a. Erazm z Rotterdamu
   b. N. Machiavelli
   c. Tycjan
   d. I. Kant
3. **Jan Baptysta Colbert był twórcą polityki gospodarczej, która polegała na rozwijaniu eksportu a ograniczaniu importu w oparciu o przemysł rodzimy. Jest to zasada:**
   a. Liberalizm ekonomiczny
   b. Kapitalizm
   c. Socjalizm
   d. Merkantylizm
4. **Hasło *Proletariusze wszystkich krajów łączcie się* zostało użyte w *Manifeście komunistycznym* przez:**
   a. demokratów
   b. anarchistów
   c. socjalistów
   d. konserwatystów
5. **Opinia, że państwo jest wynikiem umowy społecznej została stworzona przez:**
   a. Wolter
   b. J. J. Rousseau
   c. D. Diderot
   d. K. Monteskiusz
6. **Zasada legitymizmu wprowadzona na kongresie wiedeńskim głosiła:**
   a. Niezmienność porządku politycznego
   b. Potrzebę zachowania równowagi w Europie
   c. Konieczność powołania Świętego Przymierza
   d. Nienaruszalność historycznych praw dynastii

Zadanie 20

Do Karty Odpowiedzi wpisz miejscowości i daty rozpoznane na podstawie opisu wskazującego ważniejsze bitwy z okresu napoleońskiego w Europie (8 punktów)

1. Bitwa trzech cesarzy, w której Napoleon I pokonał Franciszka II i Aleksandra I.
2. Bitwa z udziałem szwoleżerów polskich, którzy zdobyli wąwóz i otworzyli Napoleonowi drogę do Madrytu.
3. Bitwa w Rosji uznana za pyrrusowe zwycięstwo Napoleona.
4. Bitwa narodów, podczas której Sasi przeszli na stronę koalicji antynapoleońskiej.